سؤالات آزمون درس: فیزیک پایه: یازدهم رشته: تجربی نام و نام خانوادگی:	باسمه تعالی اداره آموزش و پرورش ناحیه یک قم دبیرستانفاطمه زهرا سال تحصیلی ۱۴۰۰-۹۹ نوبت خرداد ماه	تاریخ آزمون: ۰۰/۰۳/۰۱ مدت آزمون: ۸۰ دقیقه نمره به عدد: نمره به حروف:

۱. معادله جریان برحسب زمان مولد جریان متناوبی به صورت $I = ۰/۴\sin ۲۰\pi t$ است الف)جریان این مولد در لحظه $\frac{۱}{۴۰}$ ثانیه چند آمپر است؟(۱) ب)دوره تناوب جریان را به دست آورید. (۱) ج)نمودار جریان بر حسب زمان را برای یک دوره تناوب رسم کنید(۰,۷۵)	۲,۷۵
۲. جهت جریان القایی را در هر حلقه با توضیح مختصری مشخص کنید 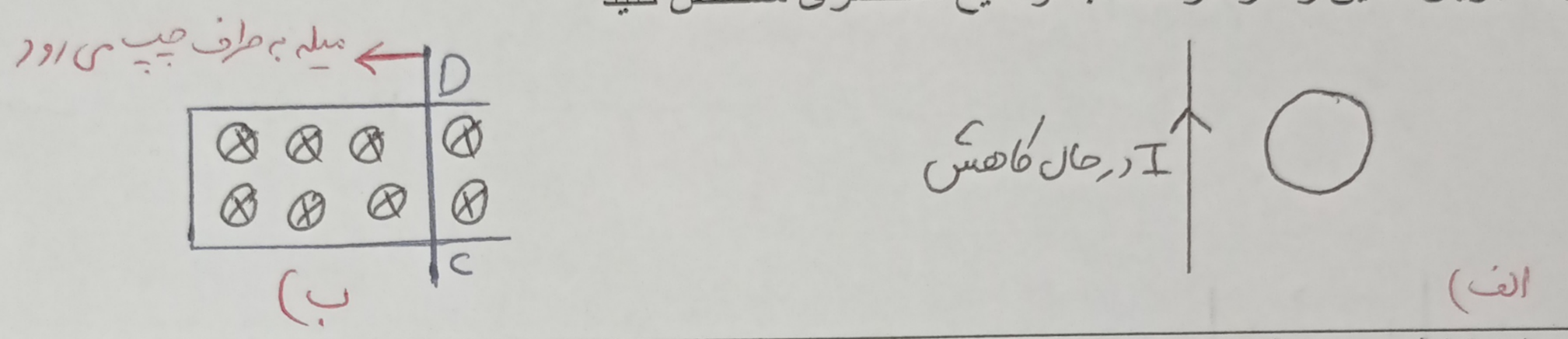 	۲
۳. پیچه ای شامل ۲۰۰ حلقه عمود بر خطوط میدان مغناطیسی و یکنواختی به بزرگی ۰/۴ تسلا قرار دارد که مساحت هر حلقه آن ۵۰ سانتی متر مربع است. اگر در مدت ۰/۵ ثانیه بزرگی میدان به ۰/۲ تسلا برسد نیرو محرکه متوسط القایی در این پیچه چند ولت می شود؟	۲,۲۵
۴. سیمی به طول ۴ متر حاوی جریان ۵ آمپر باخطهای میدان مغناطیسی ۲۰۰ G زاویه ۳۰ درجه می سازد. نیروی وارد بر این سیم چند نیوتن است؟	1
۵. الف) با توجه به جهت میدان مغناطیسی جهت جریان الکتریکی در سیم را مشخص کنید(۰,۵) 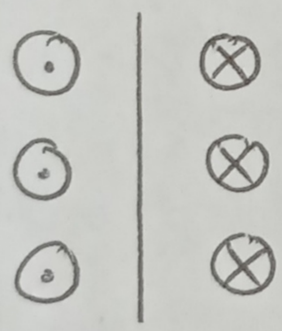 ب) در شکل زیر آهنربا سیملوله را جذب میکند یا دفع؟ با توضیح مختصر(۰,۷۵) 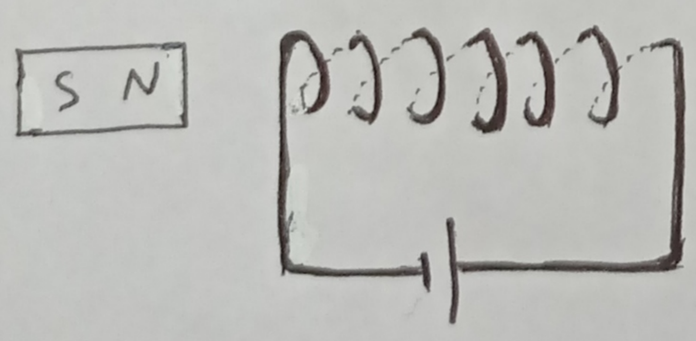 	۱,۲۵
۶. نوع بار هر ذره را مشخص کنید دریا سخنامه همه ی بردارهای B و V و F را بکشید و شماره ی شکل را هم مشخص کنید 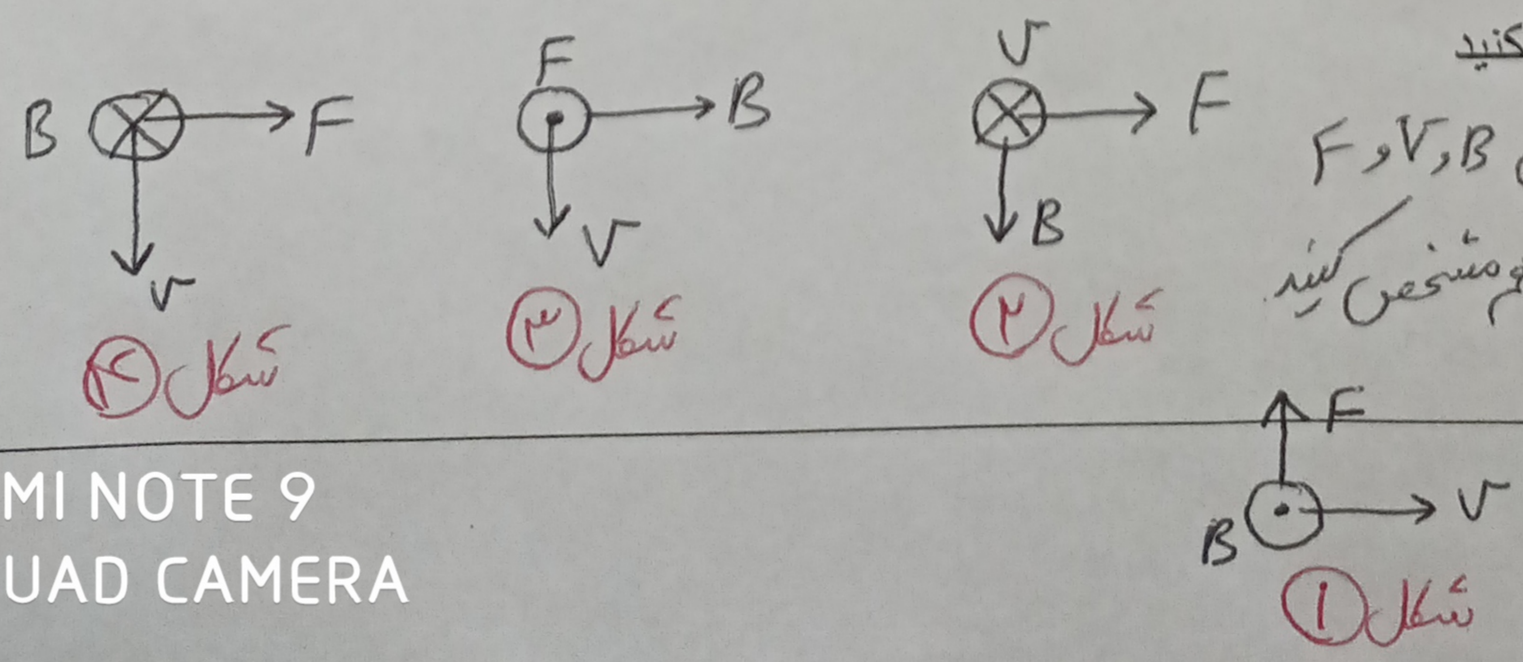 	۲

REDMI NOTE 9
AI QUAD CAMERA

۷.

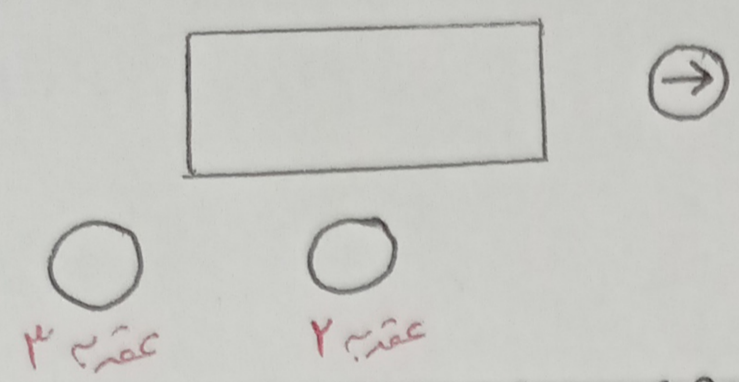

با توجه به عقربه مغناطیسی

الف) قطب های آهنربا را مشخص کنید(۰,۵)

ب) با پیکان جهت عقربه های ۱ و ۲ را هم تعیین کنید(۰,۵)

۱

۸.

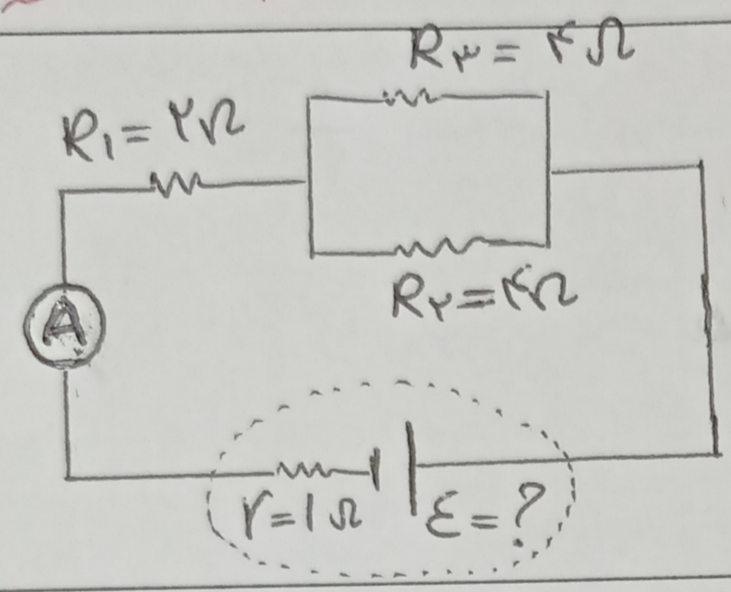

در شکل زیر آمپرسنج عدد ۲ آمپر را نشان می دهد

الف)مقاومت معادل مدار را حساب کنید(۱,۲۵)

ب)نیرو محرکه باتری را به دست آورید(۱)

ج)توان مصرفی مقاومت R1 را حساب کنید(۰,۷۵)

د)جریان مقاومت R3 چند آمپر است؟(۰,۵)

۳,۵

۹. اگر مساحت صفحات خازن را ۲ برابر کنیم ظرفیت خازن چه تغییری میکند؟توضیح دهید

۱

۱۰.

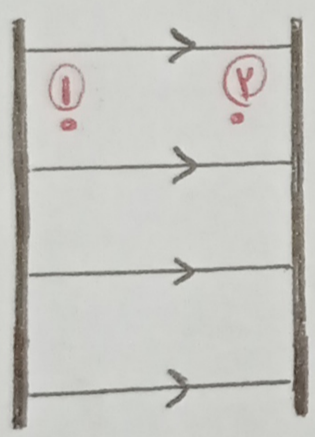

بار الکتریکی q درشکل مقابل از نقطه ۱ تا نقطه۲ ، جا به جا می شود. پتانسیل الکتریکی v و انرژی پتانسیل u ، برای این بار الکتریکی چه تغییری میکند؟توضیح دهید

q>۰

۱,۵

۱۱.

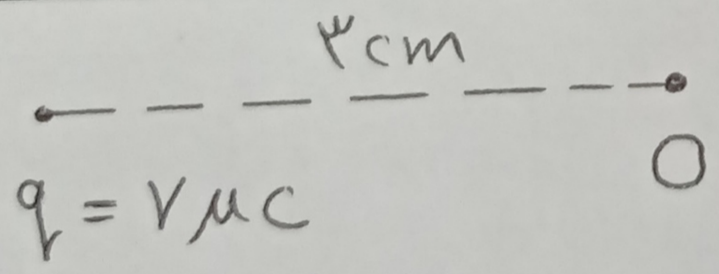

الف) بزرگی میدان الکتریکی در نقطه o محاسبه کنید(۱,۲۵)

$k = 9\times10^{9}\ Nm^2/C^2$

ب) اگر بار الکتریکی $q_0 = -3\ \mu c$ را در نقطه O قرار دهیم بردار نیروی وارد بر بار q_0 را رسم کنید(۰,۵)

۱,۷۵